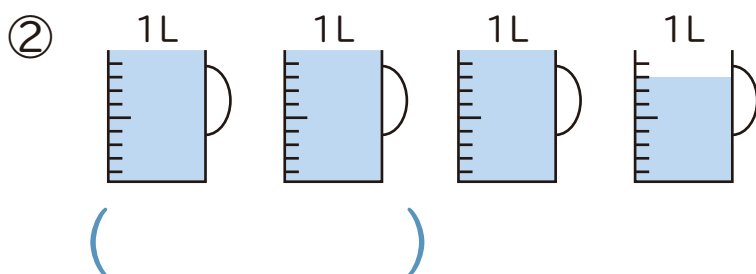
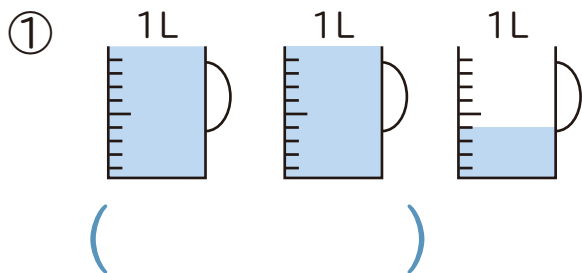
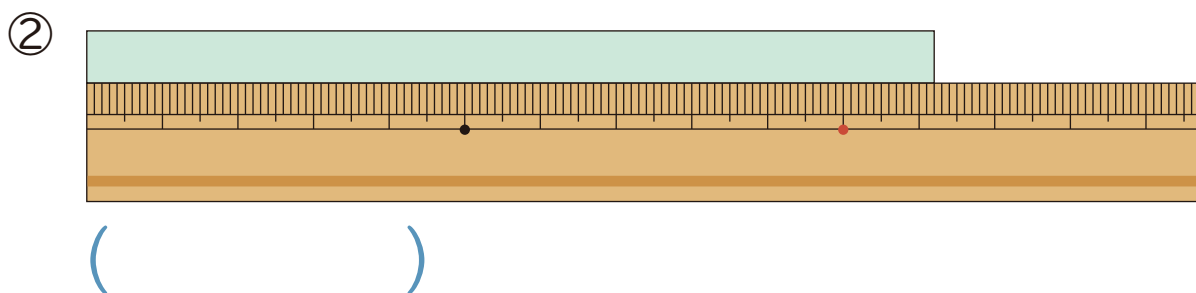



1 次の水のかさは何Lですか。



2 次のテープの長さは何cmですか。

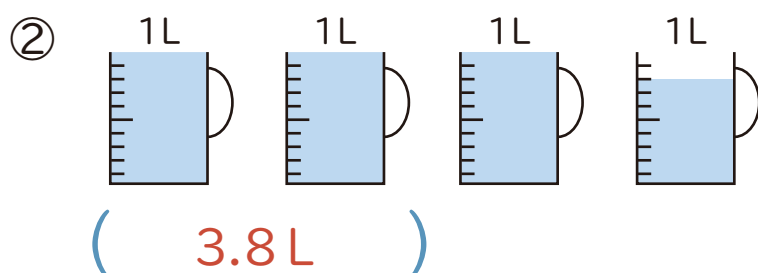
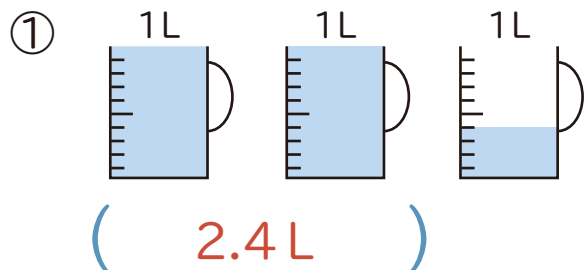


3 にあてはまる数を書きましょう。

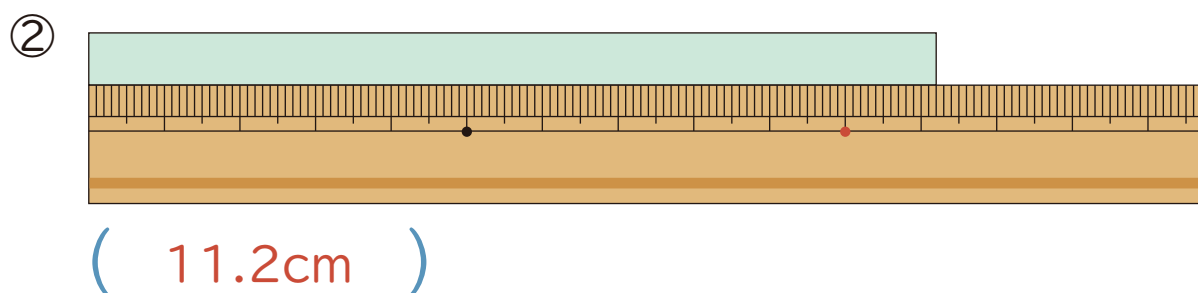

① $18\text{dL} = \text{ L } \text{ dL}$

② $2.7\text{cm} = \text{ cm } \text{ mm}$

1 次の水のかさは何Lですか。



2 次のテープの長さは何cmですか。



3 にあてはまる数を書きましょう。

① $18\text{ dL} = \boxed{1}\text{ L } \boxed{8}\text{ dL}$

② $2.7\text{ cm} = \boxed{2}\text{ cm } \boxed{7}\text{ mm}$