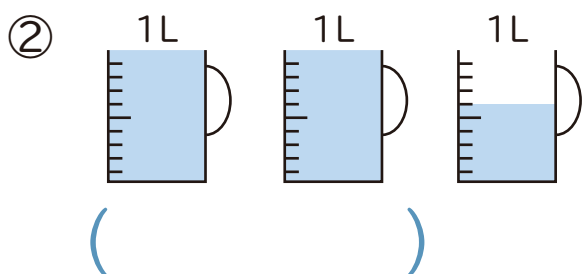
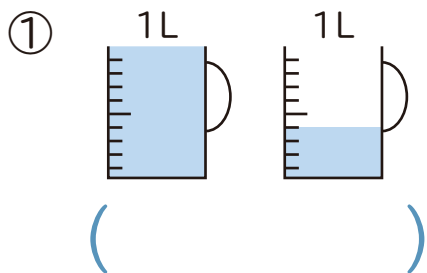




1 次の水のかさは何Lですか。



2 次のテープの長さは何cmですか。

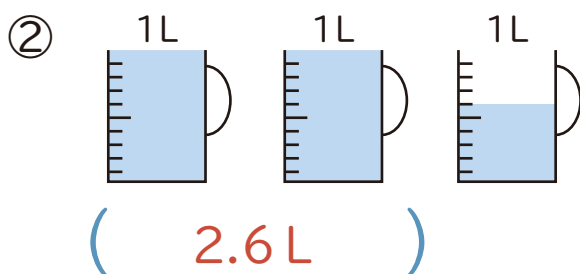
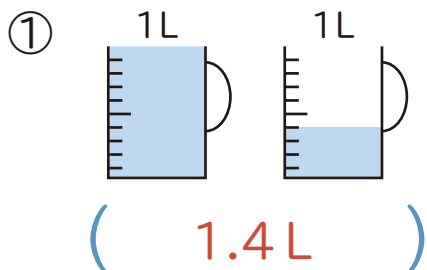


3 にあてはまる数を書きましょう。

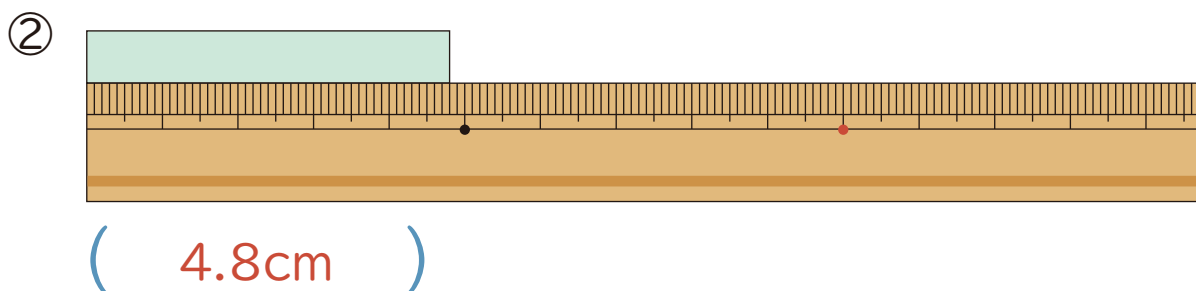

① $3\text{ L } 6\text{ d L} = \text{ L}$

② $4\text{ cm } 1\text{ mm} = \text{ cm}$

1 次の水のかさは何Lですか。



2 次のテープの長さは何cmですか。



3 にあてはまる数を書きましょう。

① $3\text{ L } 6\text{ d L} = \boxed{3.6} \text{ L}$

② $4\text{ cm } 1\text{ mm} = \boxed{4.1} \text{ cm}$